10.

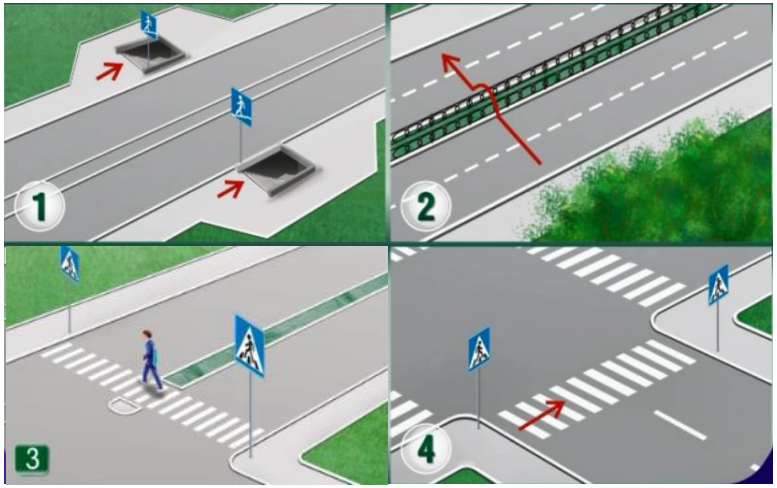

На каком рисунке нарисована ситуация, в которой пешеходу запрещается переходить дорогу?

1. *на рис. №1;*
2. *на рис. №2;*
3. *на рис. №3;*
4. *на рис. №4.*

11.

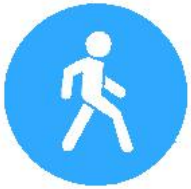

Как называется этот дорожный знак?

1. *Пешеходный переход;*
2. *Пешеходная дорожка;*
3. *Движение пешеходов запрещено.*

12.

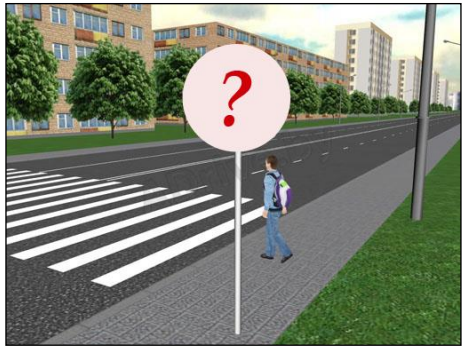

Какой из этих знаков должен стоять на этом месте и обозначать пешеходный переход?

1. Знак 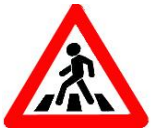

2. Знак 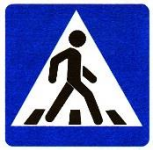

Билет (для учащихся 4 кл.)

1.

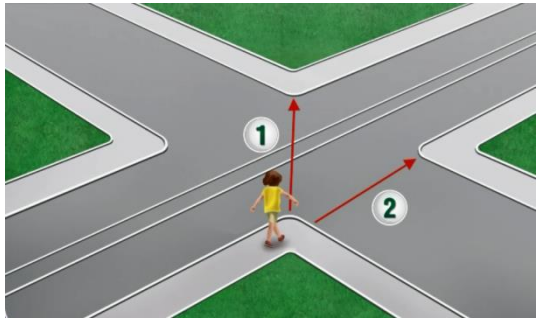

Какой путь безопаснее для пешехода при переходе проезжей части?

1. *путь под №1;*
2. *путь под №2.*

2.

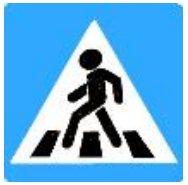

рис. 1

Какой из этих знаков обозначает место, где можно переходить дорогу?

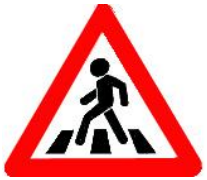

рис. 2

1. *Знак № 1.*
2. *Знак № 2.*
3. *Оба знака.*

3.

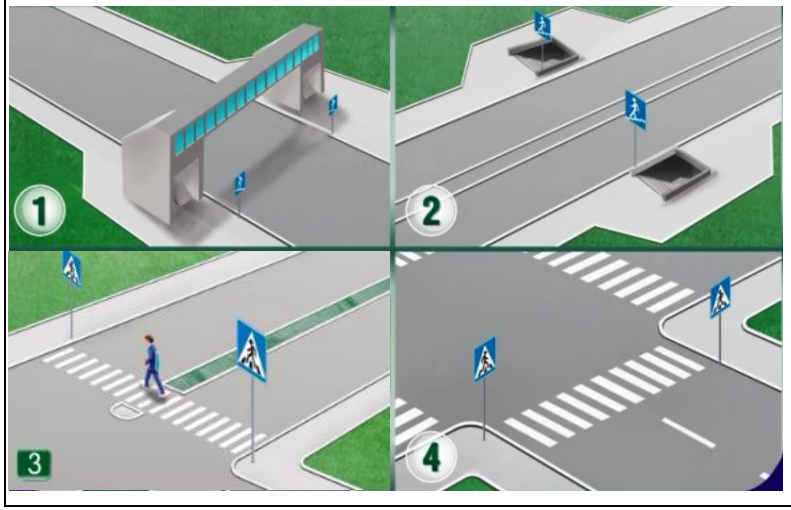

На каком рисунке показан наиболее опасный переход проезжей части?

1. *на рис. №1;*
2. *на рис. №2;*
3. *на рис. №3;*
4. *на рис. №3 и №4.*

4.

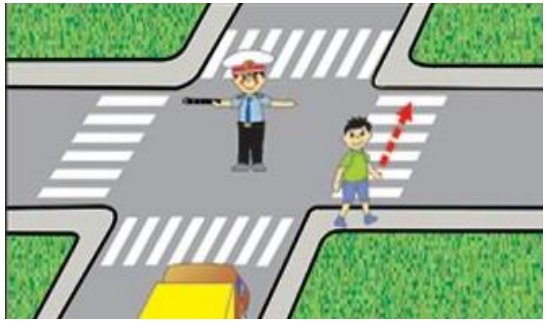

Разрешено ли при таком сигнале регулировщика пешеходу перейти проезжую часть дороги?

1. *Разрешено.*
2. *Запрещено.*

5.

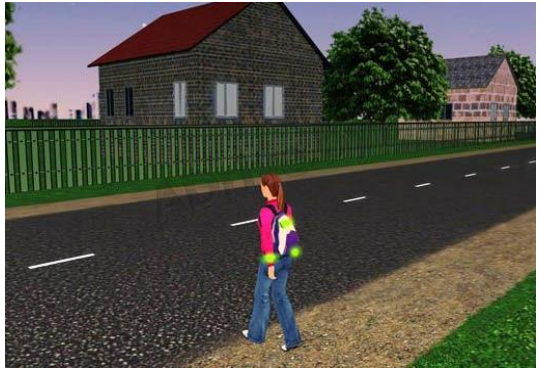

В чем необходимо убедиться при переходе проезжей части дороги в сумерках?

1. *Убедиться, что поблизости не приближается транспорт.*
2. *В том, что у тебя есть световозвращающий элемент и ты заметен для других.*
3. *Убедиться и в том, и в другом.*

6.

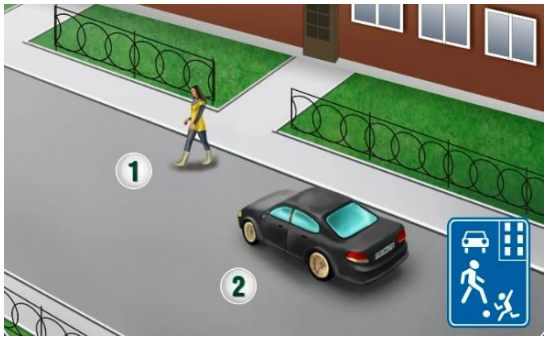

Кто имеет преимущество в движении во дворах и жилых зонах?

1. *Пешеход, но нужно быть предельно внимательным.*
2. *Автомобиль.*

7.

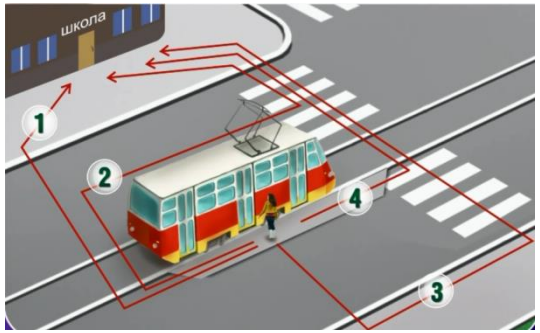

Какой путь для перехода через проезжую часть наиболее безопасен?

1. *Путь под №1;*
2. *Путь под №2;*
3. *Путь под №3;*
4. *Путь под №4.*

8.

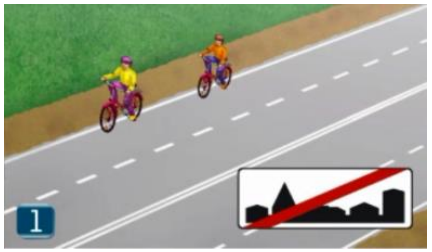

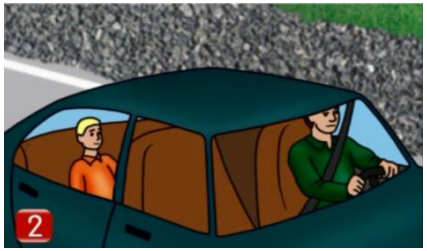

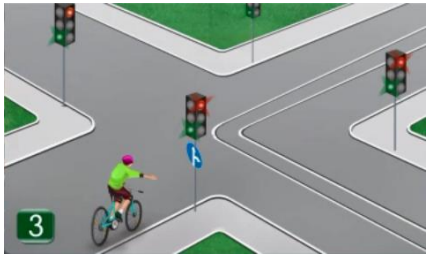

На каком рисунке показана ситуация, когда нарушают правила дорожного движения (дети на рисунках старше 14 лет) ?

1. *на рис. №1;*
2. *на рис. №2;*
3. *на рис. №3.*

9.

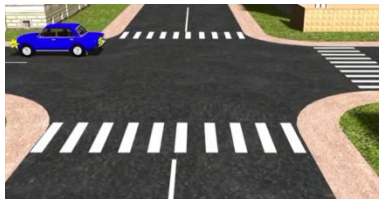

Рис.1

На каком рисунке изображен нерегулируемый перекресток?

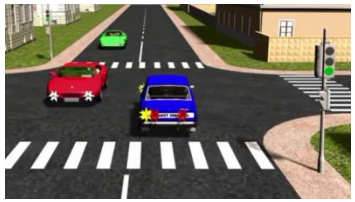

Рис. 2

1. *на рис. №1;*
2. *на рис. №2.*